Drukbare assessering
CAMI Wiskunde: Graad 9

Meetkunde van 3D voorwerpe

1. Identifiseer die gegewe 3D voorwerp.

1.1

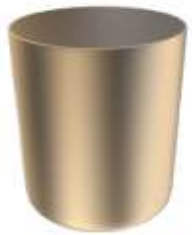

1.2

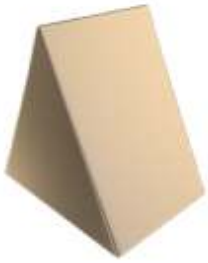

1.3

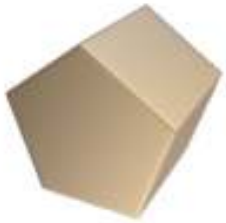

1.4

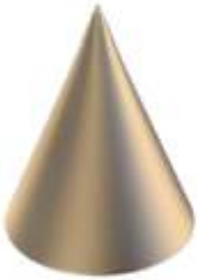

1.5

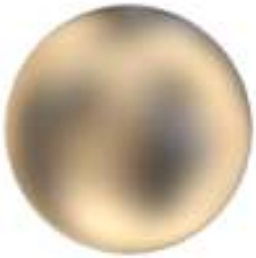

Posbus1260 Cresta 2118 www.camiweb.com
Tel(011) 476 2020 Fax(011) 476 6824

Drukbare assessering
CAMI Wiskunde: Graad 9

2. Voltooi die tabel.

Voorwerp	Aantal hoekpunte	Aantal vlakke	Aantal rande
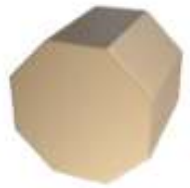			
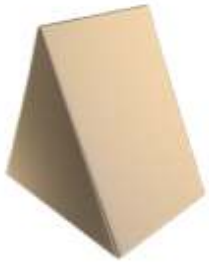			
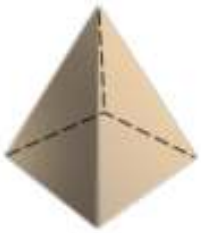			

Posbus1260 Cresta 2118 www.camiweb.com
Tel(011) 476 2020 Fax(011) 476 6824

Drukbare assessering
CAMI Wiskunde: Graad 9

MEMO

1. Identifiseer die 3D voorwerpe. **[8.1.2.5]**

1.1 silinder

1.2 driehoekige prisma

1.3 pentagonale prisma

1.4 pentagonale prisma

1.5 sfeer

2. Voltooi die tabel.

Voorwerp	Aantal hoekpunte	Aantal vlakke	Aantal rande
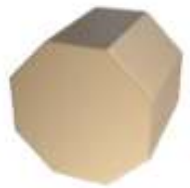	16	10	24
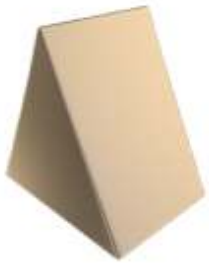	5	5	9
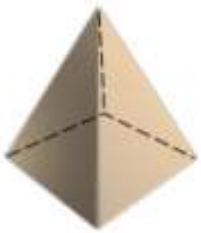	5	5	8